Ejercicios de pictogramas, material y normas de laboratorio

1. Escribe el nombre de los siguientes materiales de laboratorio:

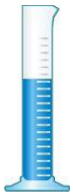	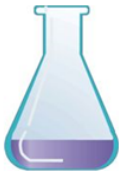	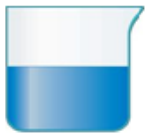	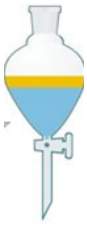	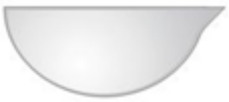	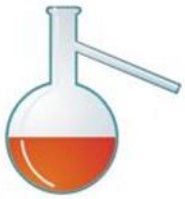

2. Escribe el nombre que le corresponde a cada uno de los siguientes pictogramas:

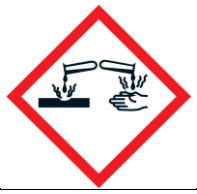	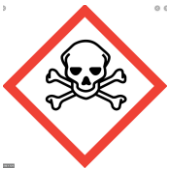	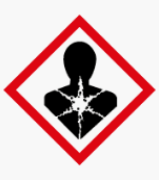	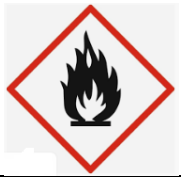	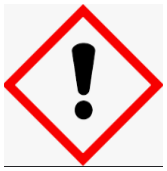	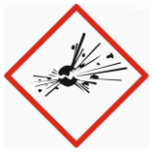

3.

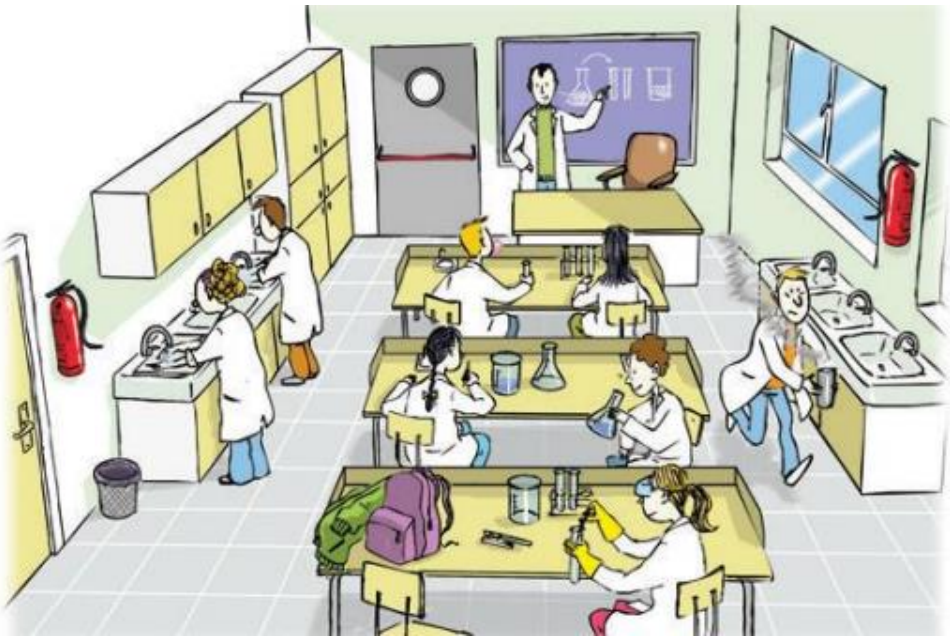

Encuentra las cuatro situaciones que no son correctas en el laboratorio: